PŘEDMATEMATICKÉ PŘEDSTAVY

Úkol č.1: **Urči, jakých obrázků je v řadě více x méně.**

VÍCE x MÉNĚ

Rozhodni, zda je více berušek nebo motýlů. Vybarvi to, čeho je více.

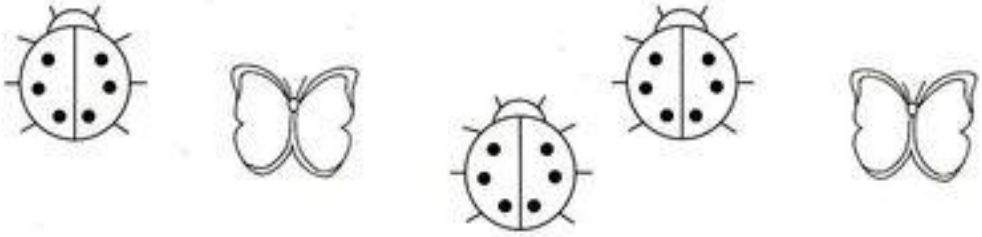

Rozhodni, zda je více květin nebo hub. Vybarvi to, čeho je více.

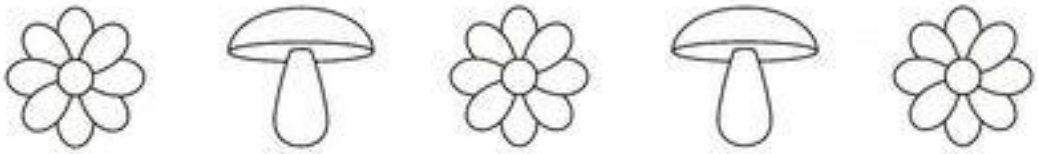

Rozhodni, zda je více jablek nebo hrušek. Vybarvi to, čeho je více.

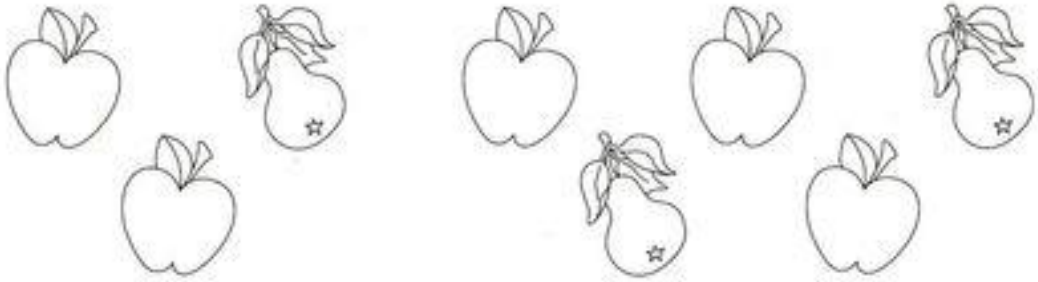

Rozhodni, zda je více klobouků nebo tašek. Vybarvi to, čeho je více.

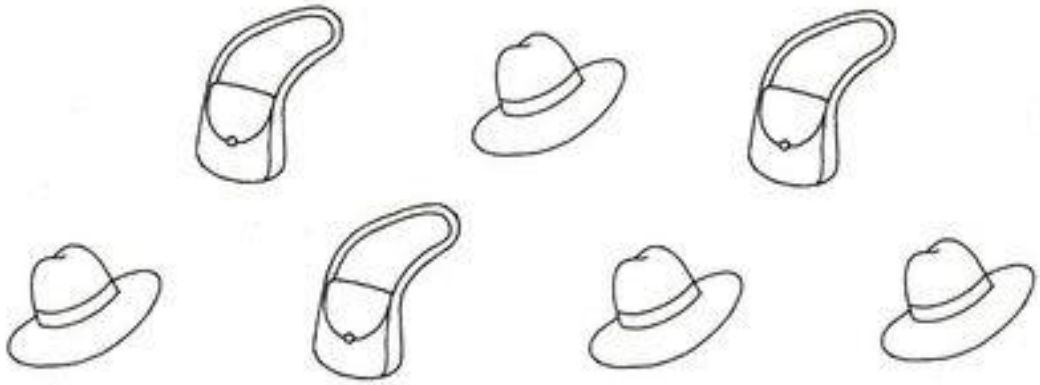

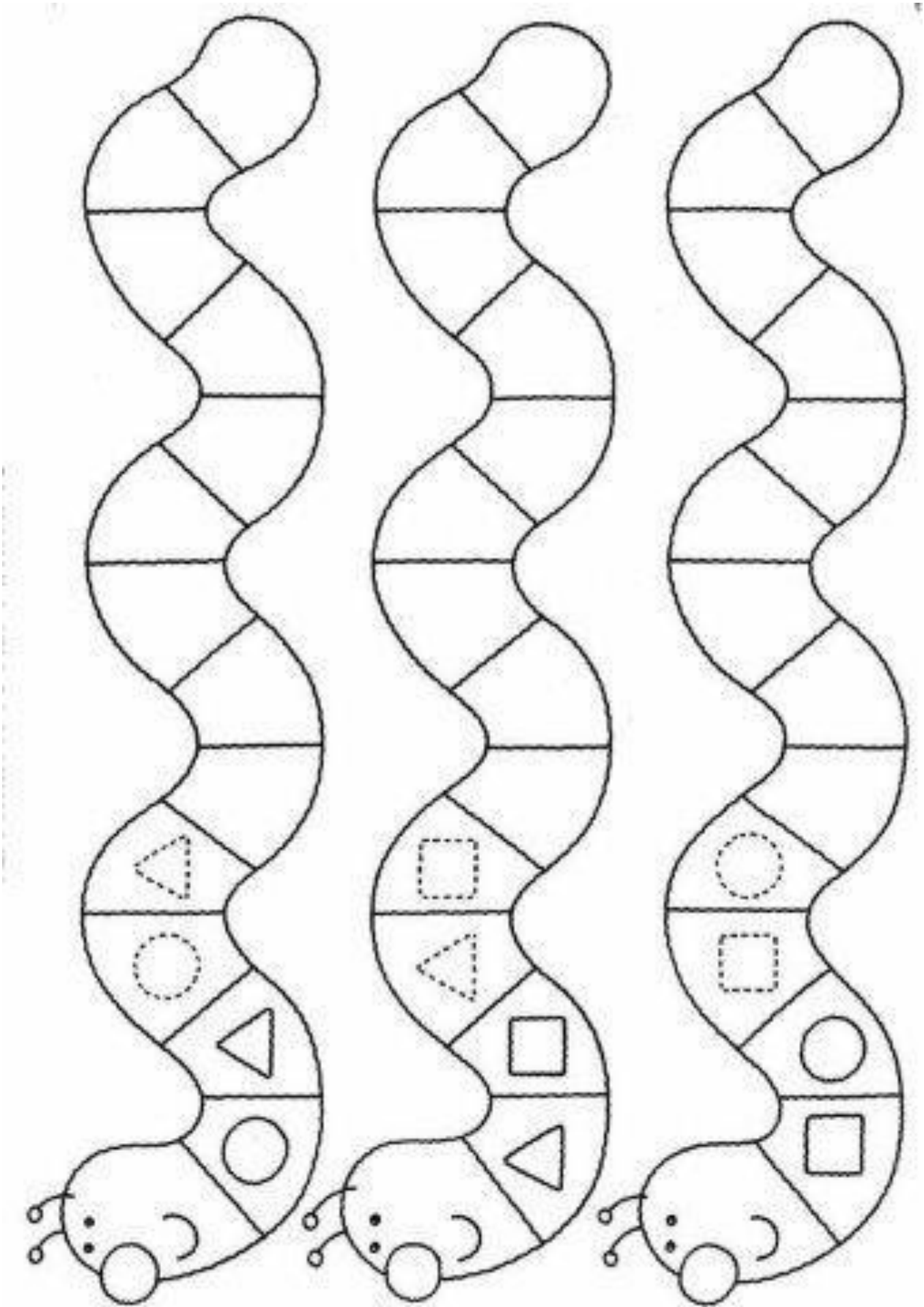

<u>Úkol č.2:</u> Dokresli žížale geometrické útvary tak, aby se tvary střídaly. Pojmenuj je.

Úkol č.3: Vybarvi vždy zadaný počet stromů v řadě.

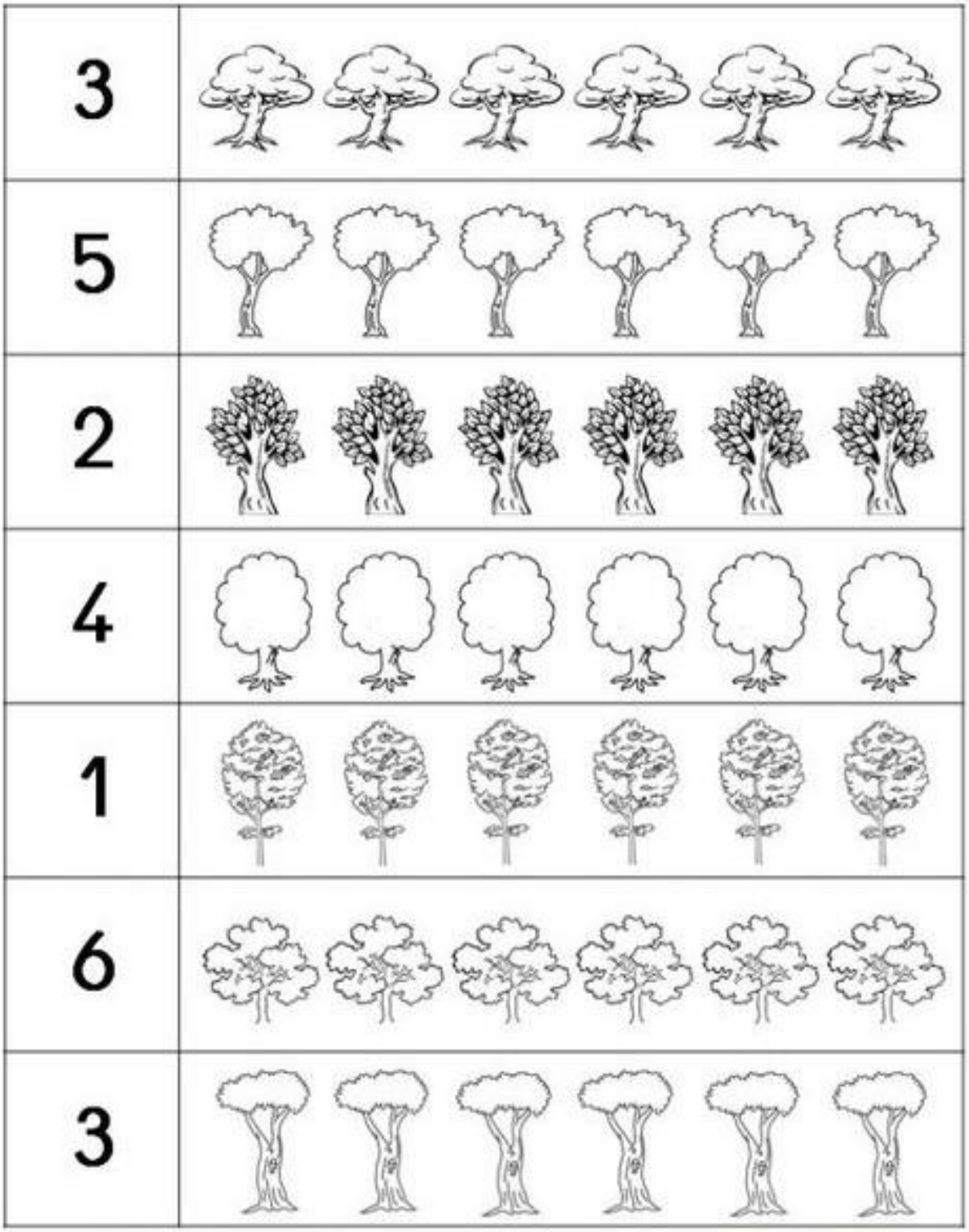

Úkol č.4: Urči, který obrázek je vyšší x nižší.

VYŠŠÍ x NIŽŠÍ

Vybarvi ten z dvojice obrázků, který je odpovědí na otázku:

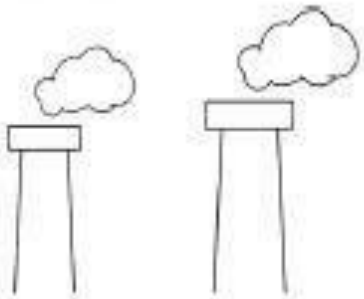

Který komín je nižší?

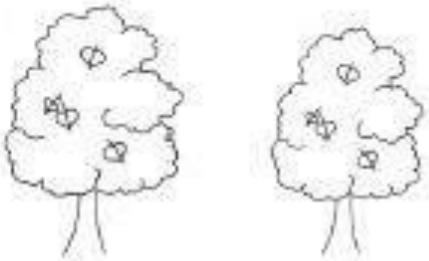

Který strom je vyšší?

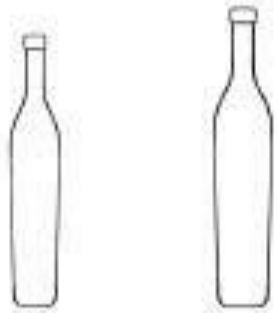

Která láhev je vyšší?

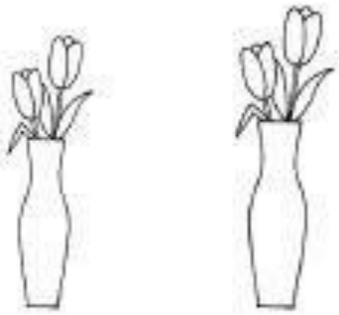

Která váza je nižší?

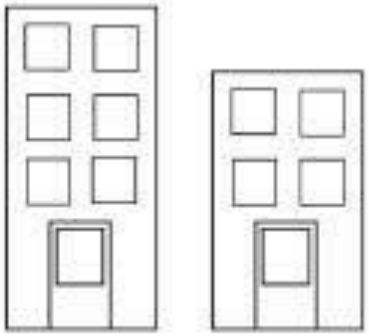

Který panelák je vyšší?

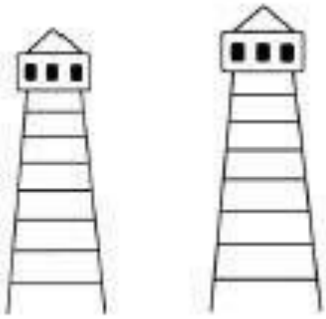

Který maják je nižší?

12

KuliFerdà

pracovnisesity.raabe.cz
© Nakladatelství Dr. Josef Raabe s. r. o.

Úkol č.5:

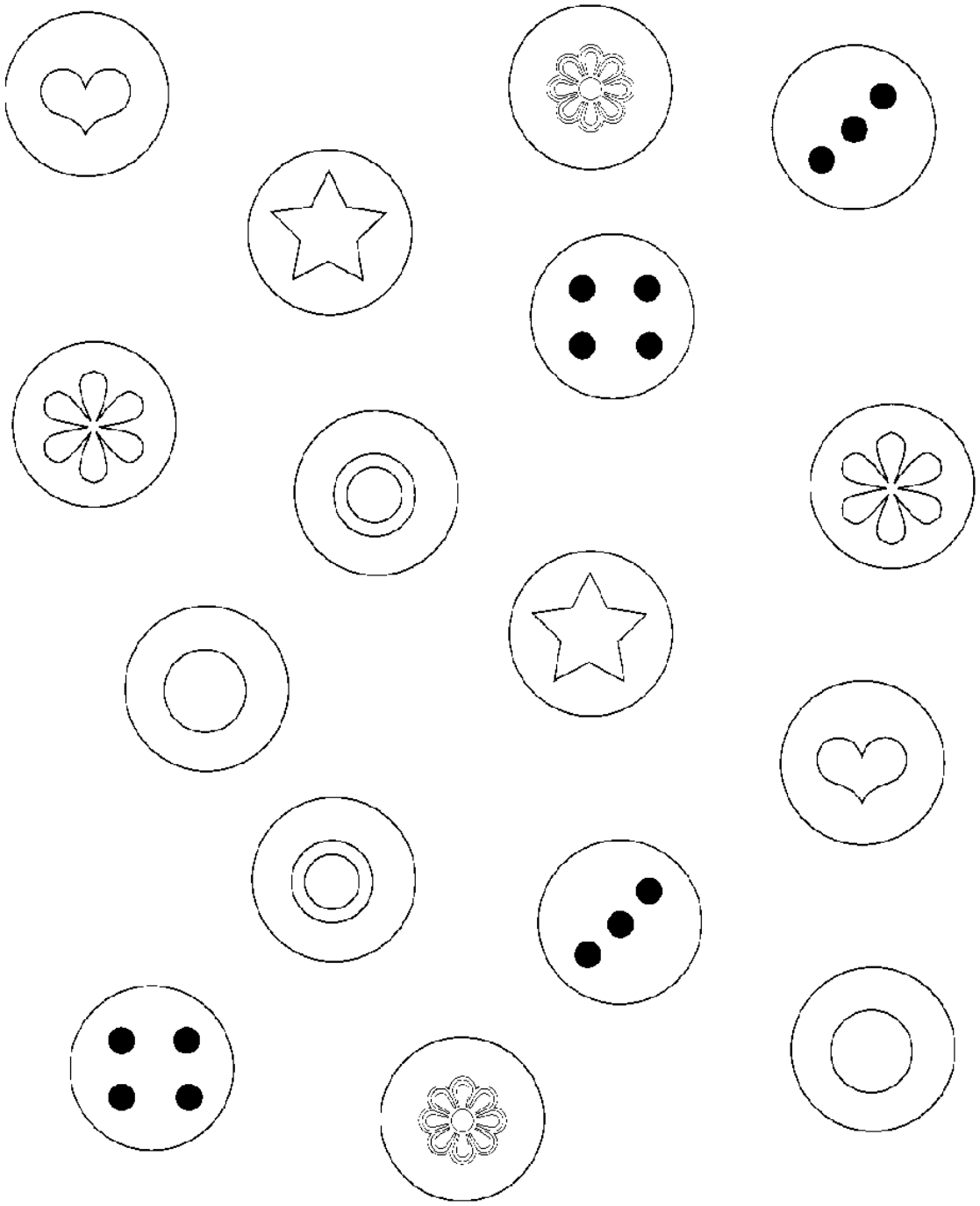

Tvarová podobnost

Najdi dva stejné míče a spoj je čarou. Dvojice stejně vybarvi.